Counting by 8's (D)

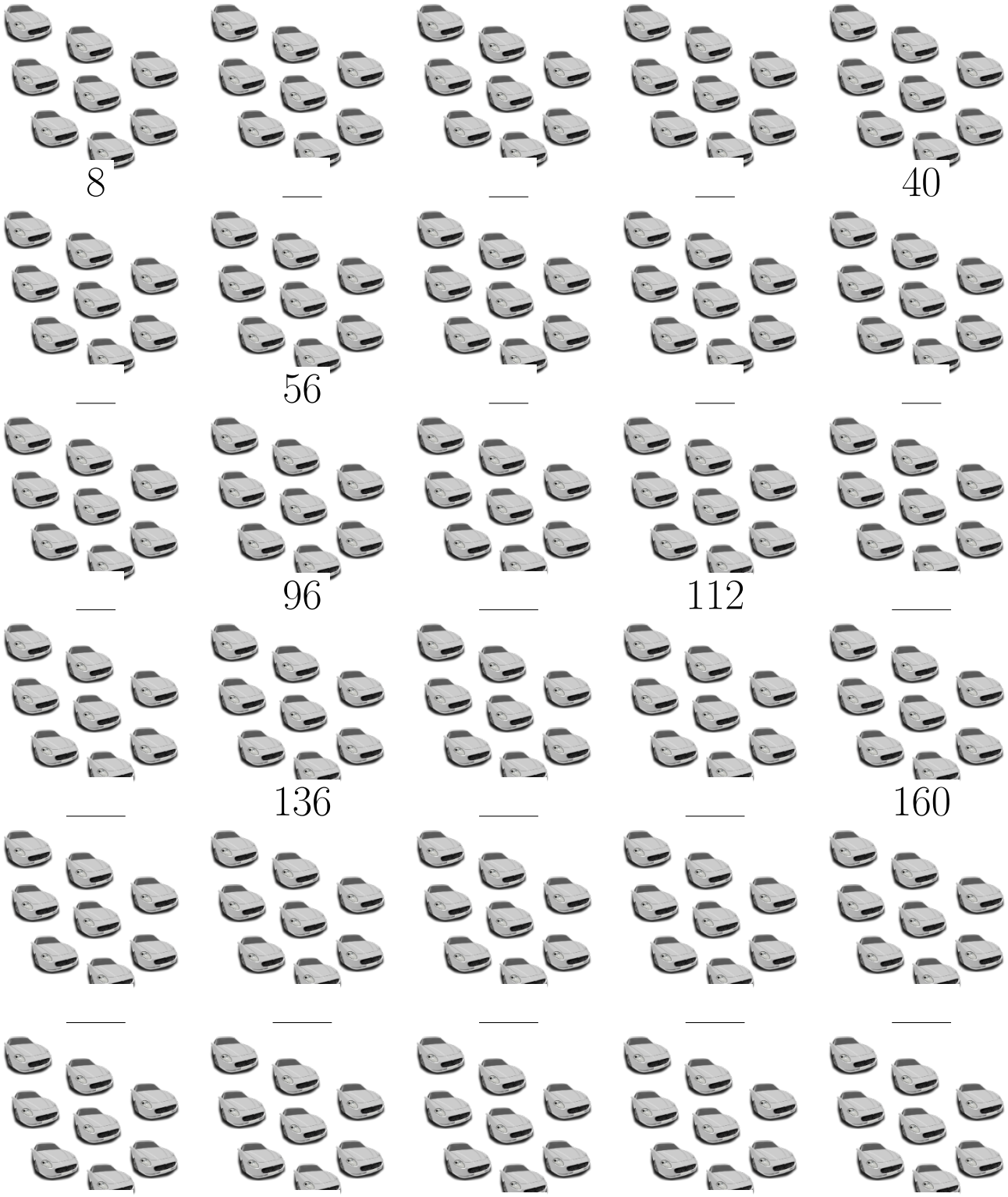

Fill in the blanks.

8	___	___	___	40
___	56	___	___	___
___	96	___	112	___
___	136	___	___	160
___	___	___	___	___
___	___	224	___	240

Images from Openclipart.org